Fundação Educacional Claudino Francio
Centro de Educação Básica São José

Sorriso _____/_____/_____

REVISÃO DA UNIDADE 05 e 06 DE MATEMÁTICA

1)

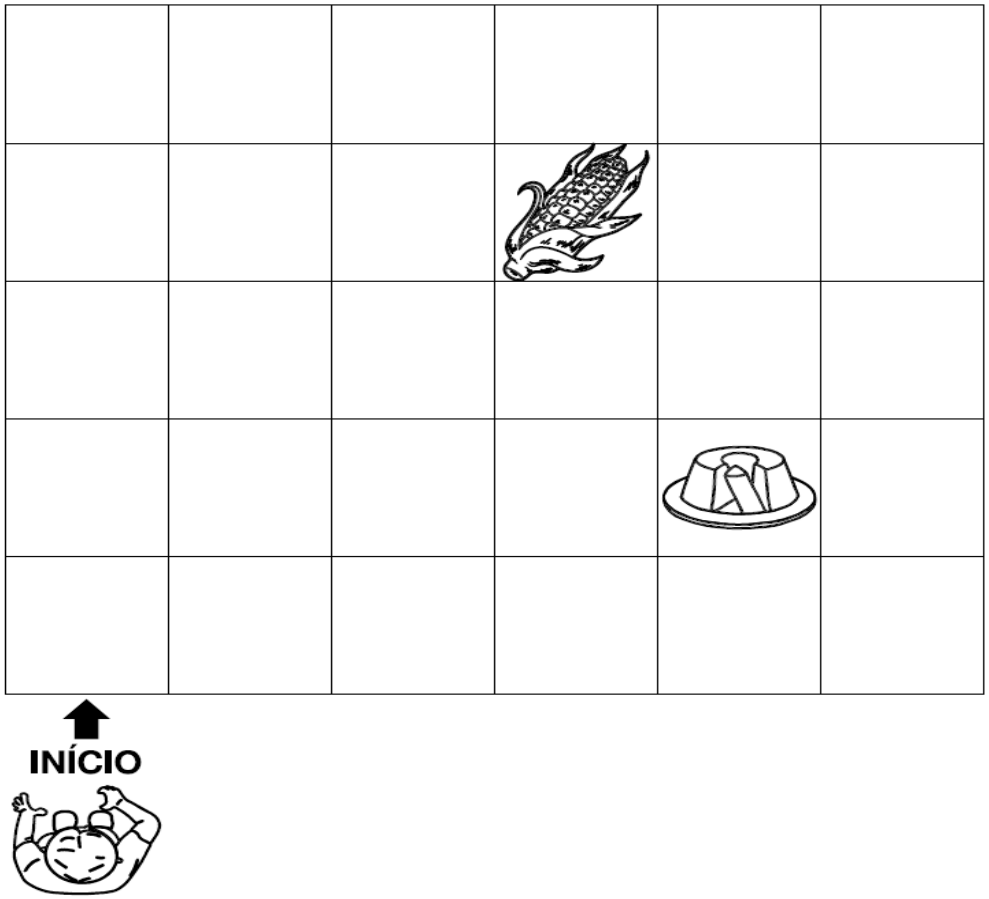

DESCUBRA O ALIMENTO COMPRADO POR JUCA **TRAÇANDO O CAMINHO** INDICADO POR ESSA MENSAGEM.

LEGENDA

PARA CIMA

PARA DIREITA

MENSAGEM

2)

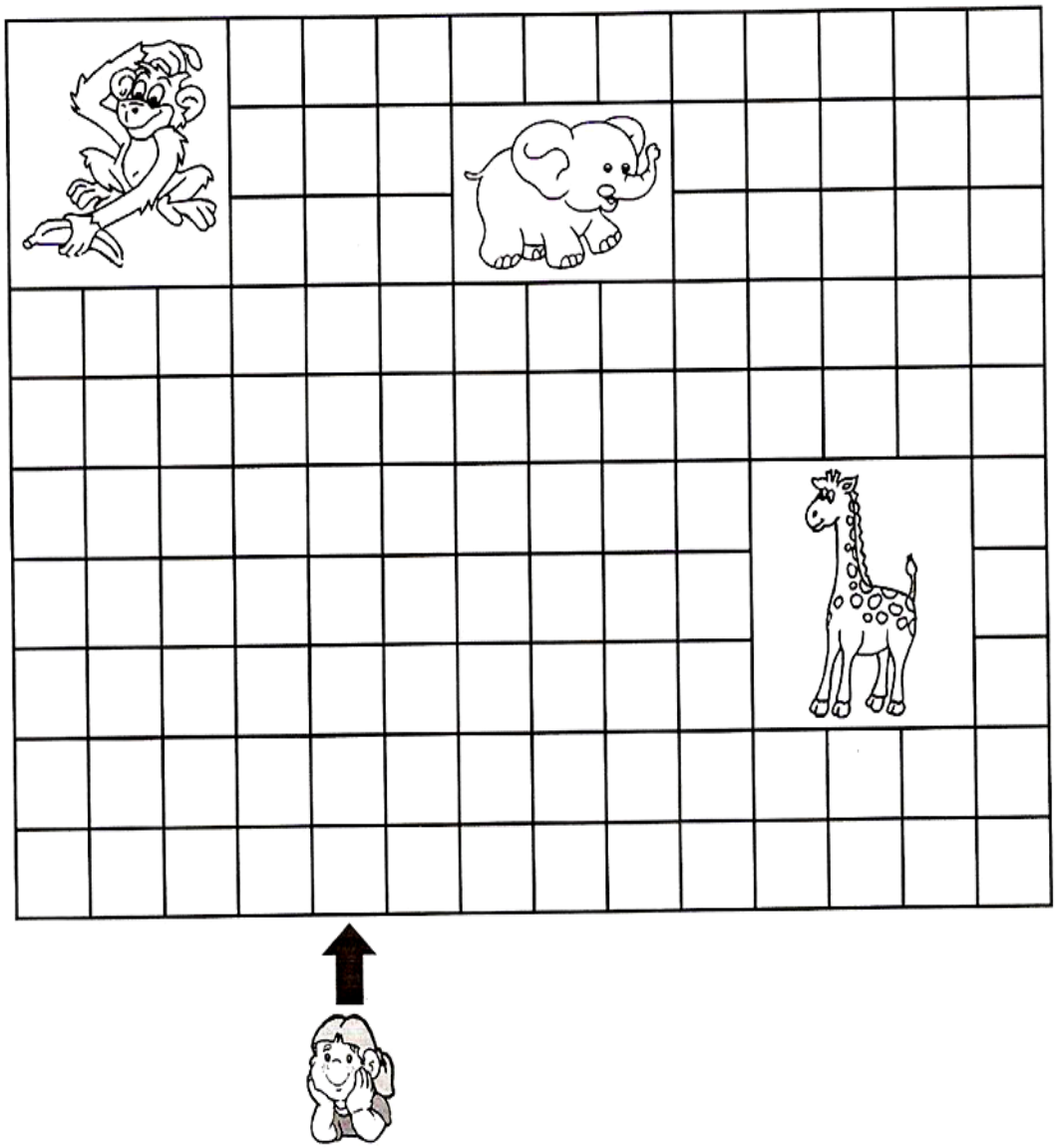

OBSERVE A MENSAGEM E **PINTE O CAMINHO** SEGUIDO POR RAFAELA E DESCUBRA QUAL FOI O ANIMAL QUE ELA VISITOU NO ZOOLÓGICO.

1 QUADRADINHO PARA CIMA.

1 QUADRADINHO PARA BAIXO.

1 QUADRADINHO PARA DIREITA.

1 QUADRADINHO PARA ESQUERDA.

3)

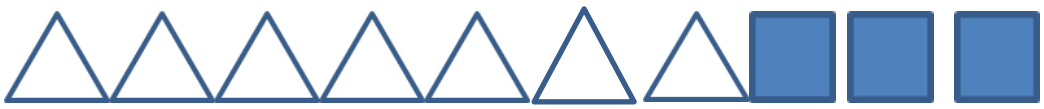

AGORA, UTILIZE A MESMA LEGENDA PARA **DESCOBRIR EM QUAL ANIMAL A MENSAGEM** LEVA:

ESCREVA O NOME DO ANIMAL QUE CHEGOU.

_____

4)

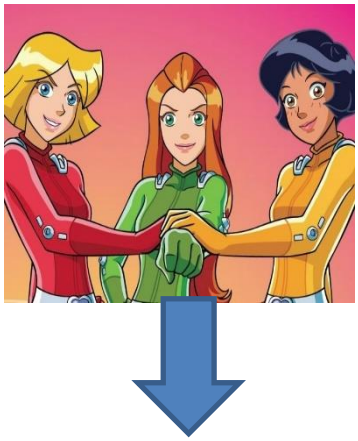

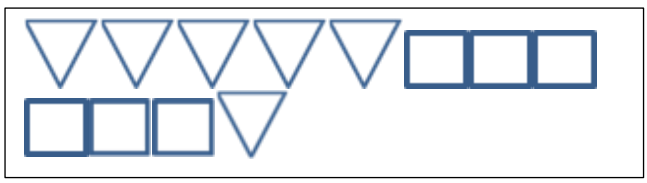

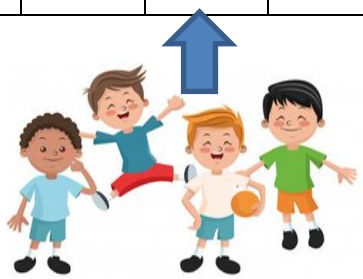

TRACE O CAMINHO INDICADO POR ESSA MENSAGEM PARA LEVAR AS MENINAS AO ESCONDERIJO DOS MENINOS.

LEGENDA:

- 1 QUADRADINHO PARA ESQUERDA
- 1 QUADRADINHO PARA DIREITA
- 1 QUADRADINHO PARA CIMA
- 1 QUADRADINHO PARA BAIXO

TRACE COM **VERMELHO** O CAMINHO.

5) O GATO ESTÁ COM FOME, LEVE-O ATÉ A CARNE SEGUINDO AS DICAS.

1 QUADRADINHO PARA BAIXO.

1 QUADRADINHO PARA DIREITA.

1 QUADRADINHO PARA CIMA.

1 QUADRADINHO PARA ESQUERDA.

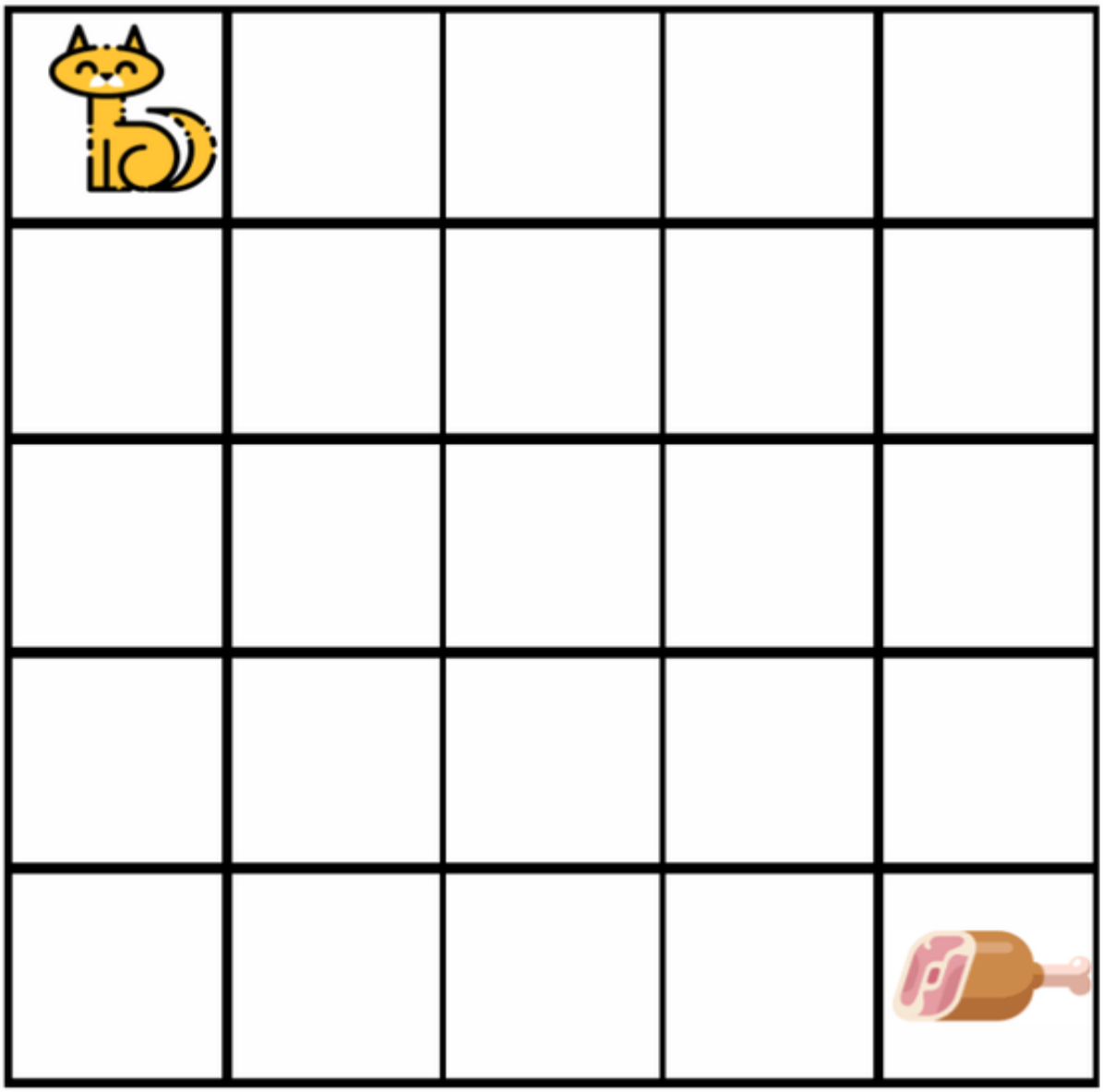

PINTE OS QUADRINHOS INDICADOS PELO LEGENDA ABAIXO.

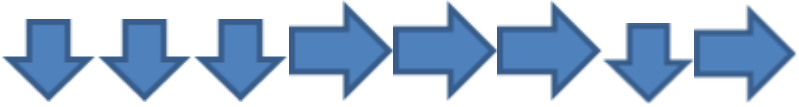

6) **ESCREVA** OS NÚMEROS POR **EXTENSO**:

89-_____

127-_____

110-_____

157-_____

189-_____

7)

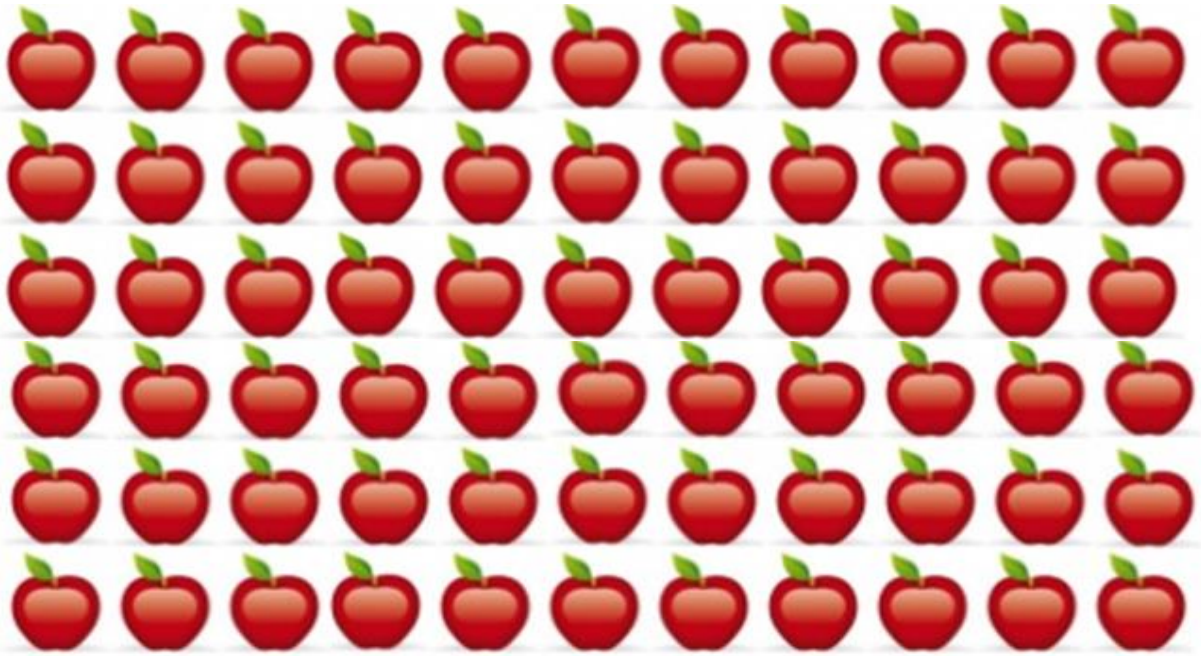

PARA FAZER UM POTE DE GELÉIA DE MAÇÂ, **UTILIZAMOS 10 MAÇÃS**. **CIRCULE DE 10 EM 10** E DESCUBRA QUANTOS POTES DE GELEIA CONSEGUIMOS FAZER COM AS MAÇÃS ABAIXO:

COMPLETE NA TABELA A QUANTIDADE DE VIDRO DE GELEIA QUE DÁ PARA FAZER.

QUANTIDADE DE VIDROS DE GELEIA	SOBRA DE MAÇÃ

8)

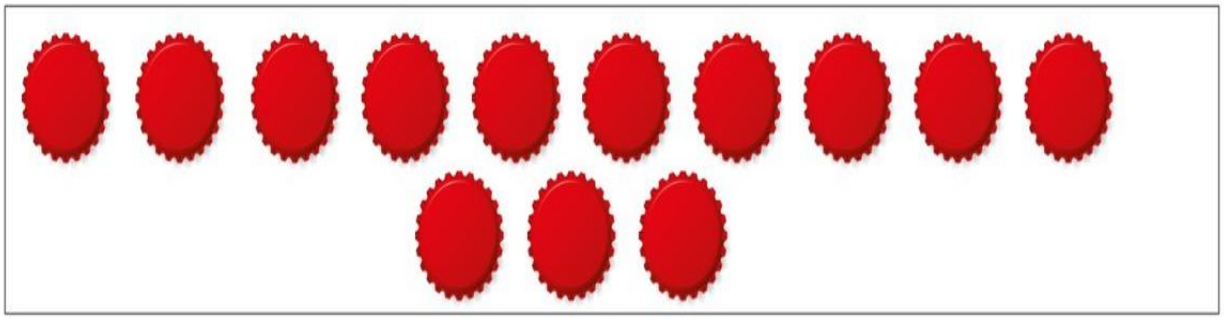

ESSA É A COLEÇÃO DE TAMPINHAS DE SABRINA.

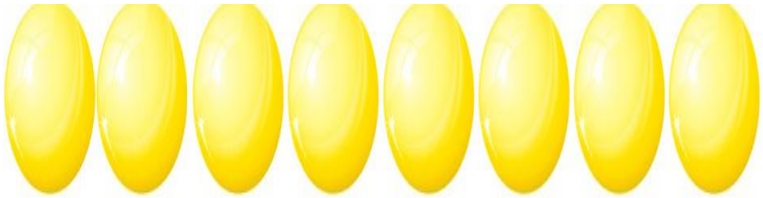

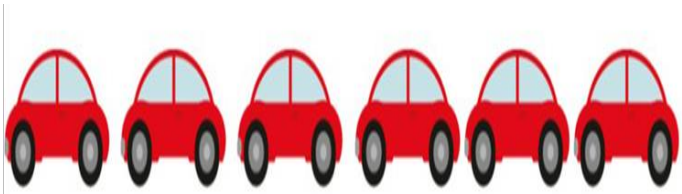

- **COMPLETE** OS **DESENHOS** PARA QUE FIQUEM COM A MESMA QUANTIDADE DA COLEÇÃO DE SABRINA.

9)

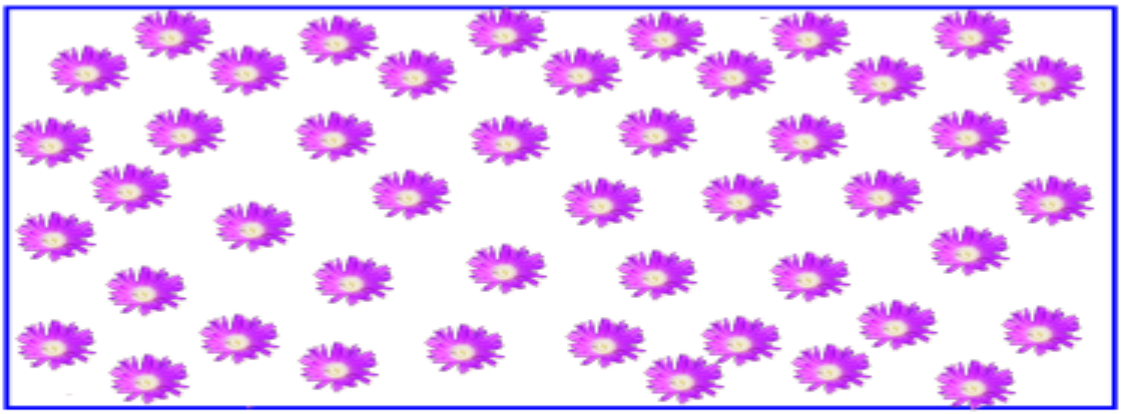

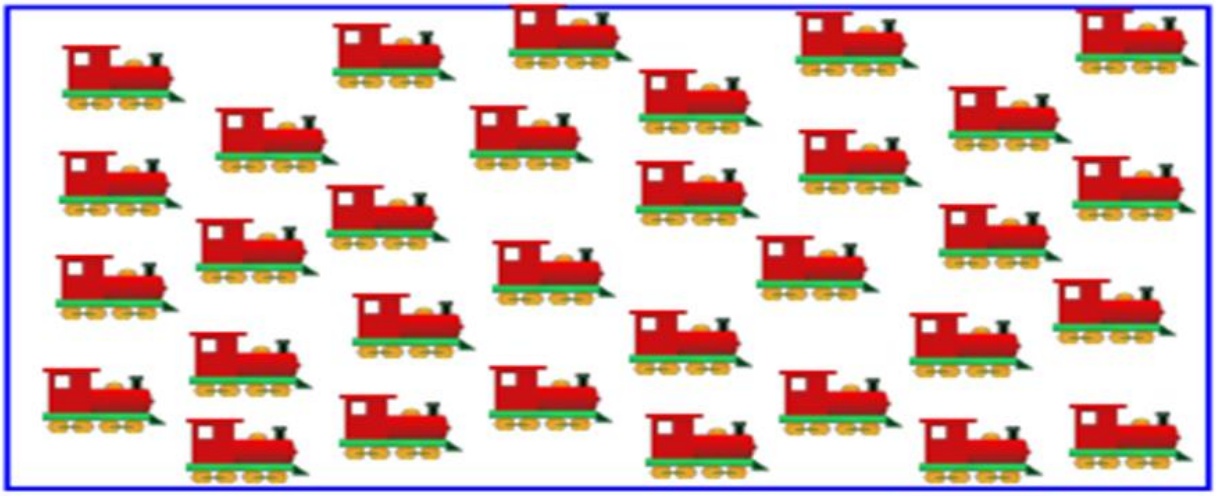

VAMOS FORMAR GRUPOS DE 10 EM 10.

Quantos grupos de 10 você formou?

Quantos restaram?

Quantos grupos de 10 você formou? ☐

Quantos restaram? ☐

10)

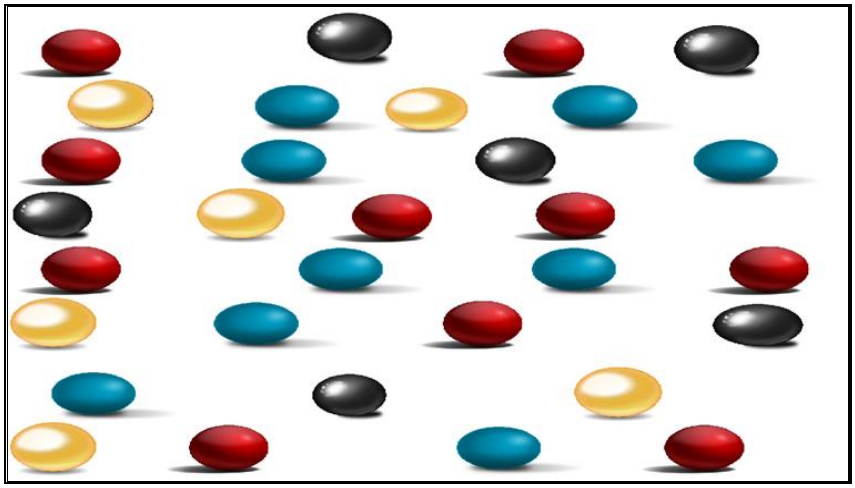

RESPONDA AS PERGUNTAS USANDO AS **BOLINHAS DO QUADRO**:

QUANTAS BOLINHAS **AMARELAS** TEM? _____

QUANTAS BOLINHAS **AZUIS** TEM?_____

QUANTAS BOLINHAS **VERMELHAS** TEM?_____

QUANTAS BOLINHAS **PRETAS** TEM? _____

QUAL DOS GRUPOS TEM **1 DEZENA**? _____